NOMBRE Y APELLIDOS: _____

FECHA: _____

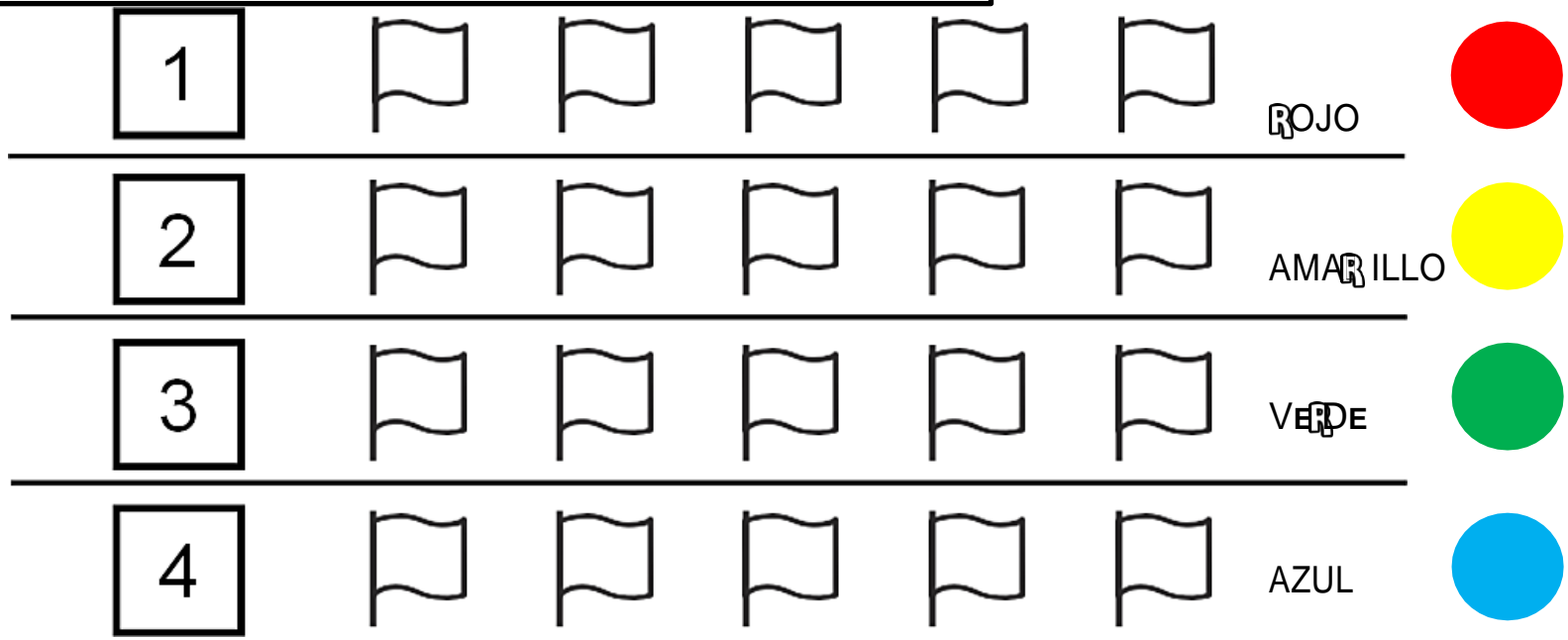

Colorea tantas banderas de cada fila y color como indica su número.

© Copyright WEBDELMAESTRO.COM

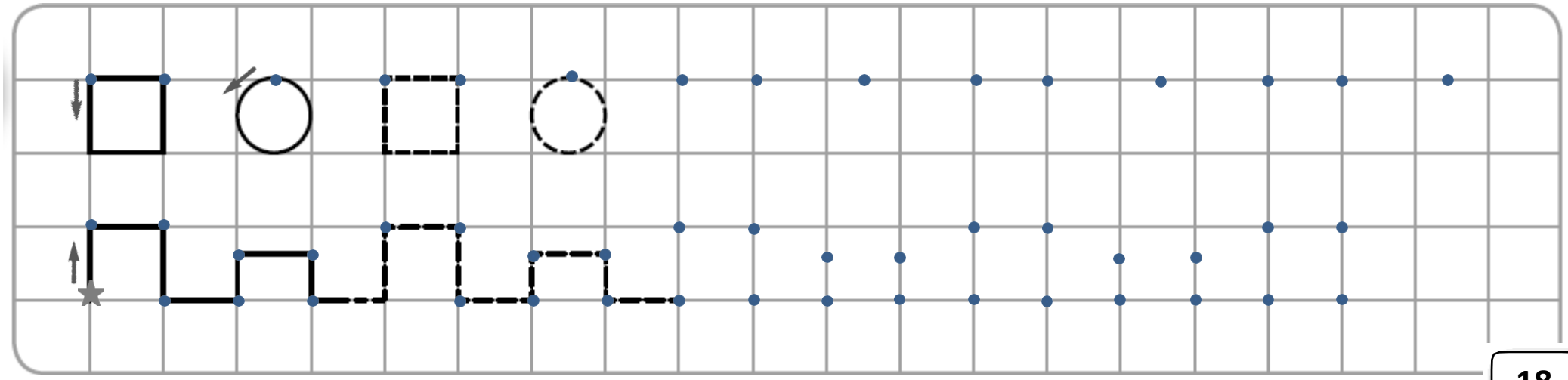

Continúa las series.

NOMBRE Y APELLIDOS: _____

FECHA: _____

- Ayuda a Noa a llegar hasta la zona de juego.

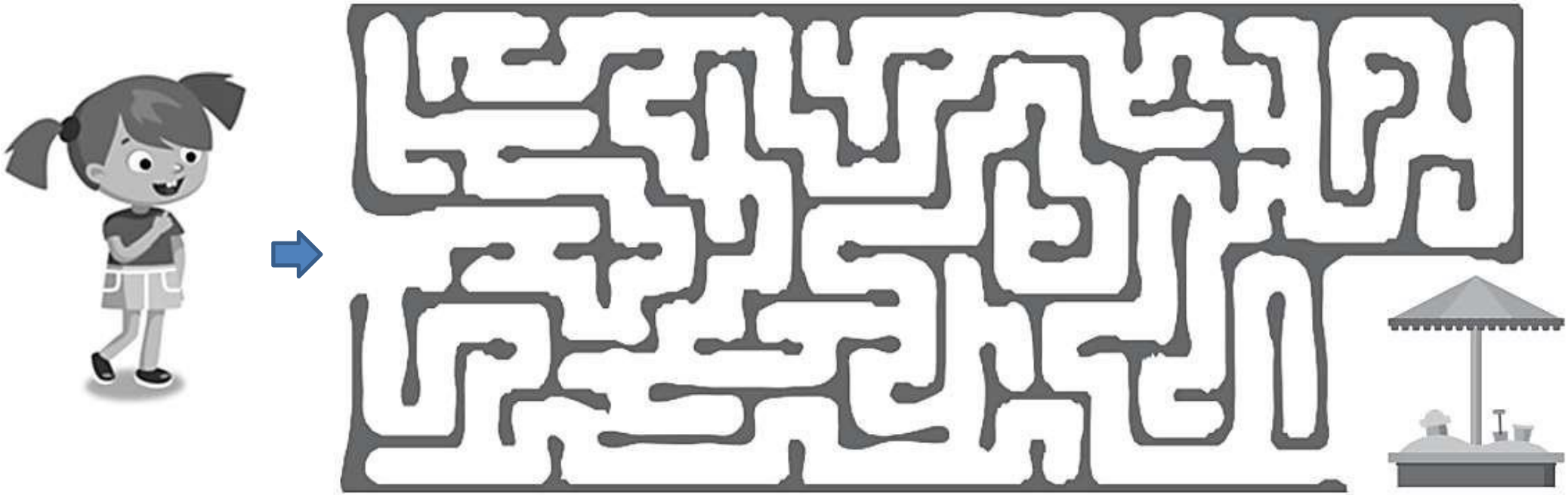

- Colorea la casilla con el número adecuado en cada caso.

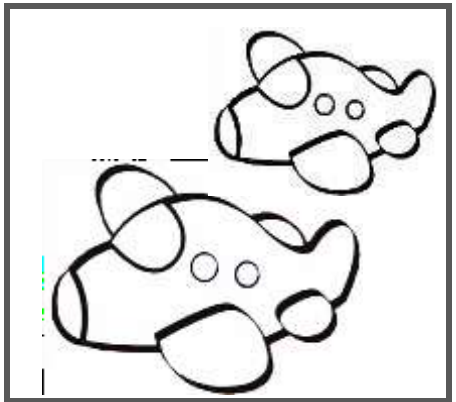

1	2	3	4

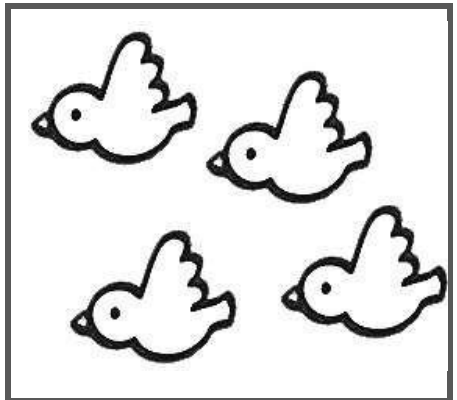

1	2	3	4

1	2	3	4

1

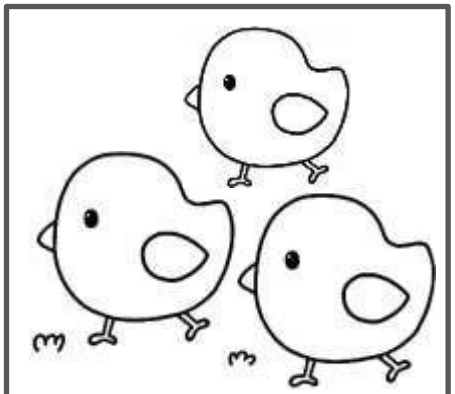

2	3	4	

© Copyright WEBDELMAESTRO.COM

NOMBRE Y APELLIDOS: _____

FECHA: _____

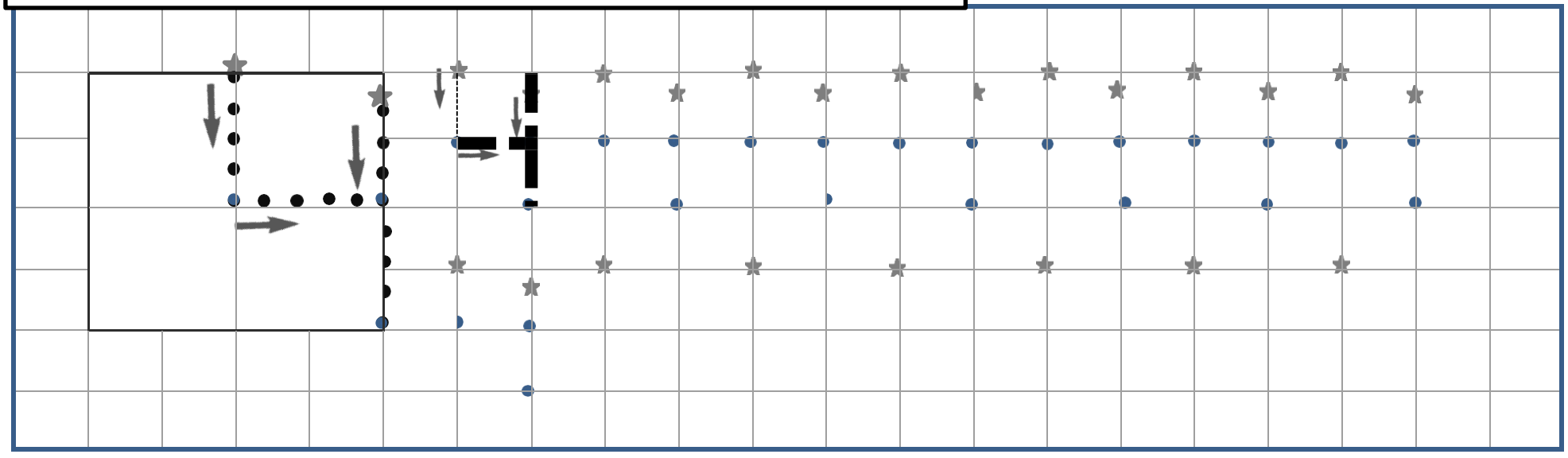

Traza el número 4.

© Copyright WEBDELMAESTRO.COM

Dibuja el cuarto elemento de cada serie.

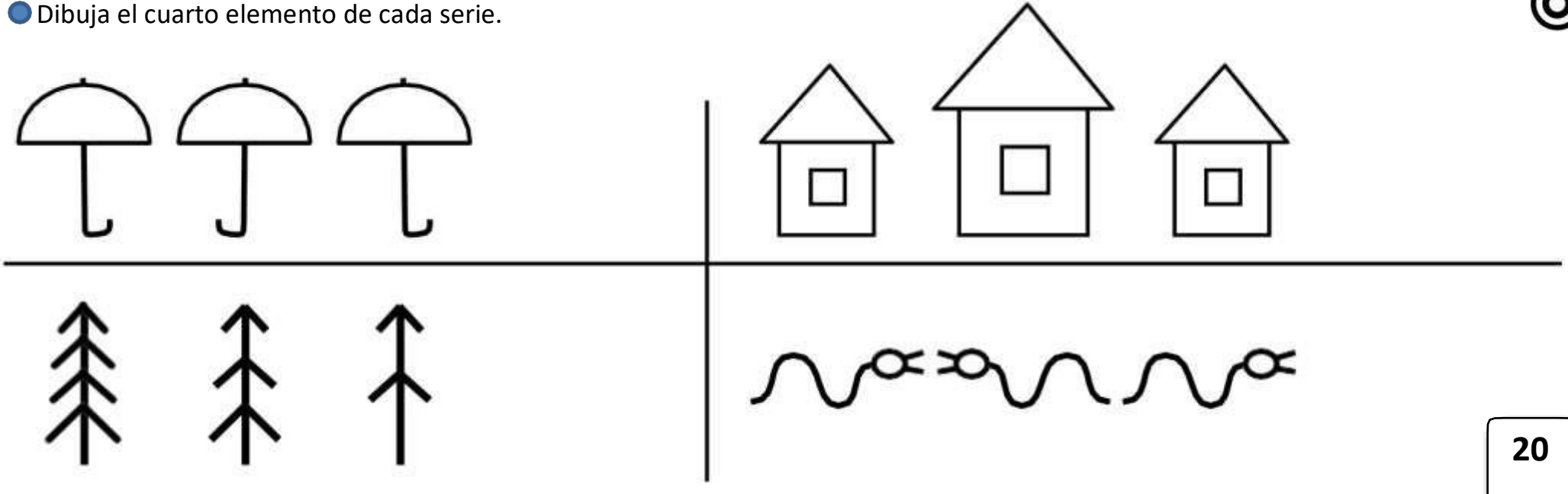

NOMBRE Y APELLIDOS: _____

FECHA: _____

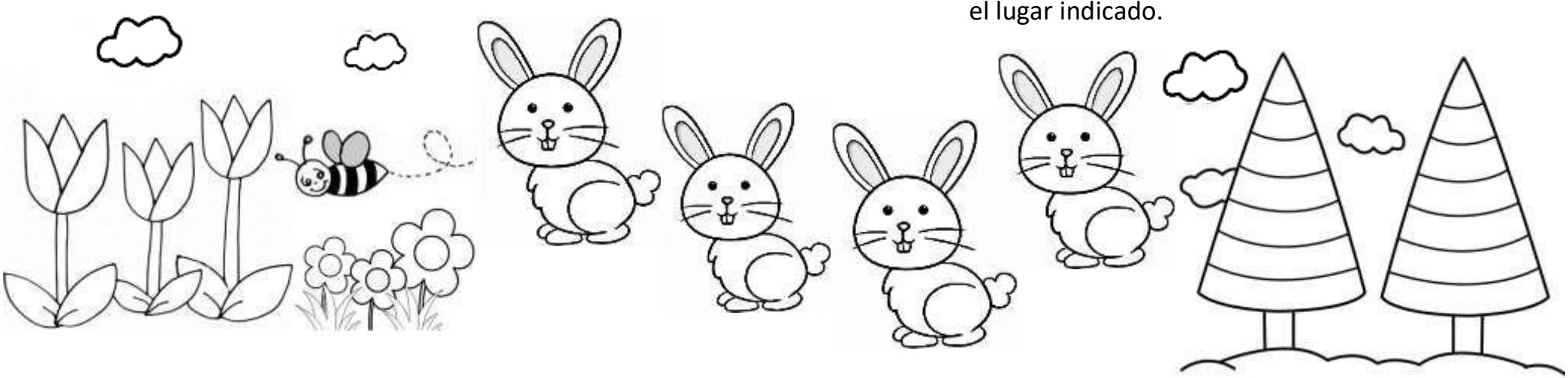

- ¿Cuántos conejitos hay? El primero y el cuarto se van al jardín. El segundo y el tercero se esconden en los árboles. Dibuja las líneas desde cada conejo hasta el lugar indicado.

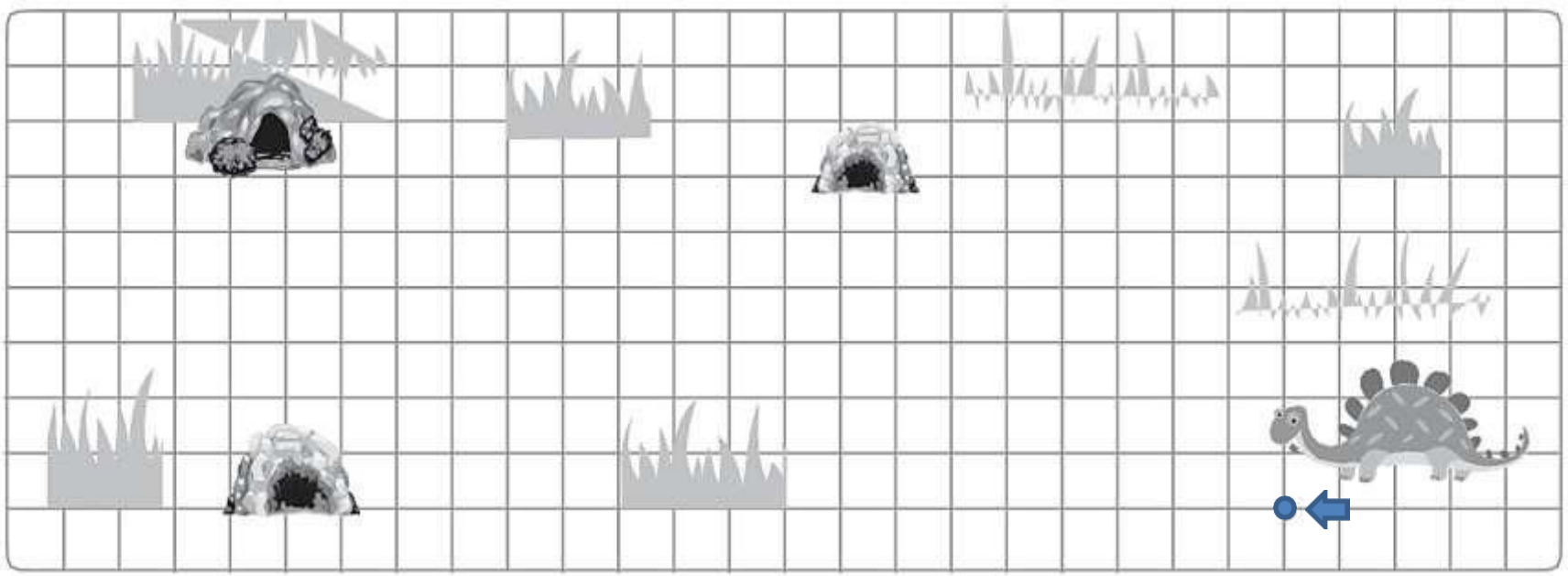

- El dinosaurio Dyno se ha perdido. Ayúdale a llegar hasta su cueva. Para ello sigue las instrucciones siguientes

4 casillas a la izquierda,
2 casillas hacia arriba,
3 casillas a la izquierda,
1 casilla hacia arriba,
4 casillas a la izquierda,
2 casillas hacia arriba,
3 casillas a la izquierda,
2 casillas abajo,
4 casillas a la izquierda,
3 casillas arriba.

© Copyright WEBDELMAESTRO.COM

NOMBRE Y APELLIDOS: _____

FECHA: _____

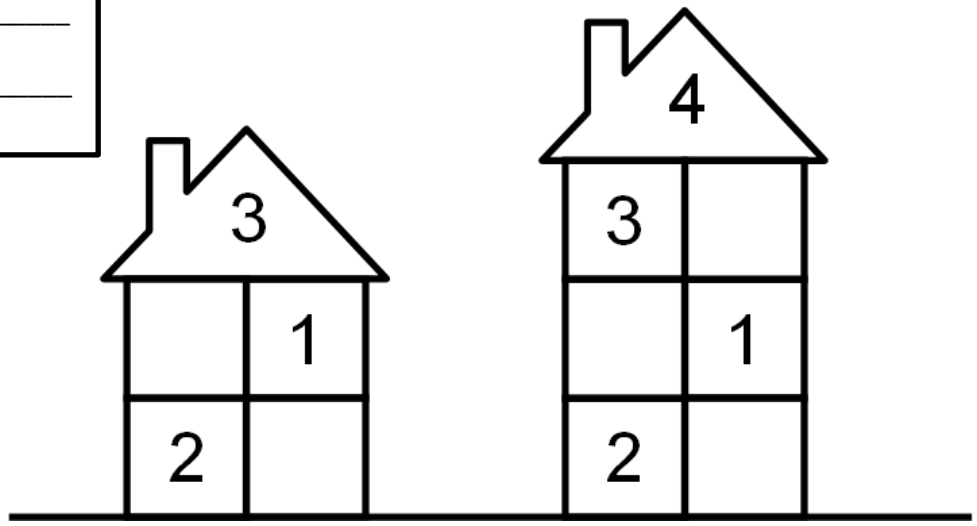

- La suma de los números de cada piso de la casa debe ser igual que el número del techo. Escríbelos.

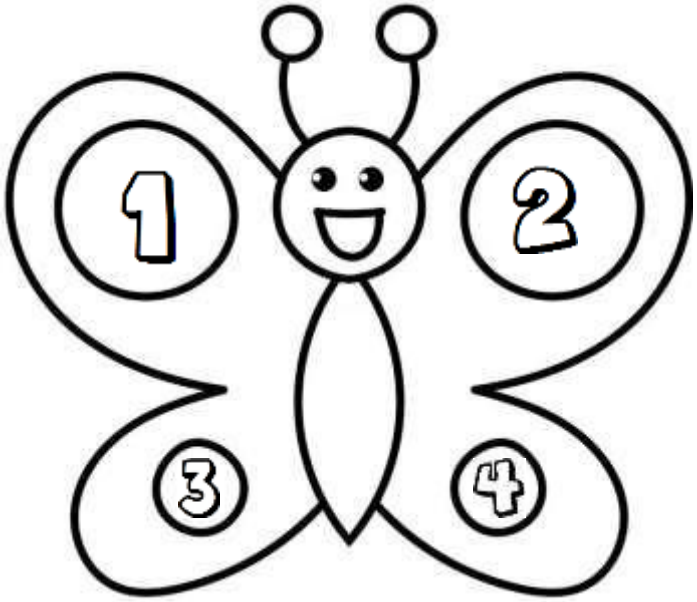

- Resuelve y completa las operaciones.

2 + 2 = ____	4 − 2 = ____
3 − 2 = ____	☐ + ☐ = ____
3 + 1 = ____	☐ − ☐ = ____

© Copyright WEBDELMAESTRO.COM

NOMBRE Y APELLIDOS: _____

FECHA: _____

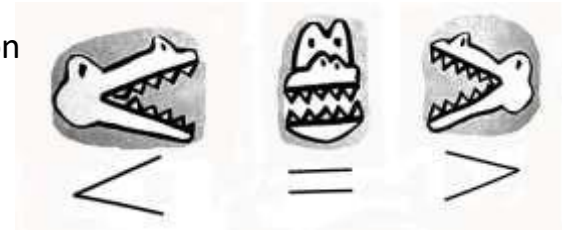

- Completa con los signos

4 ☐ 3 2 ☐ 1 4 ☐ 4

1 ☐ 4 3 ☐ 1 2 ☐ 4

- Rodea el regalo que recibió Ana para su cumpleaños. No es un vehículo de transporte, ni los patines ni la bicicleta.

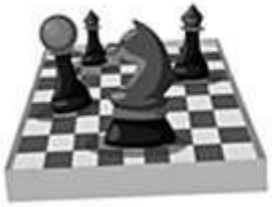

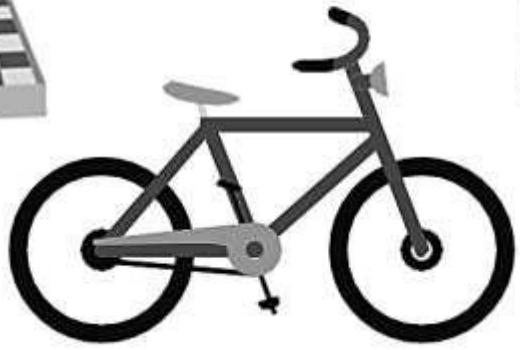

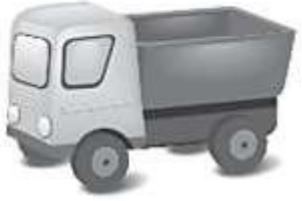

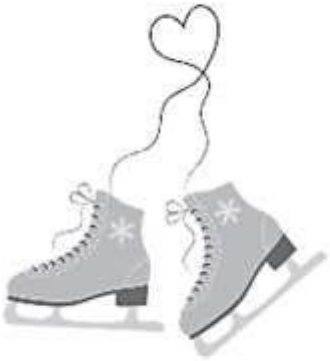

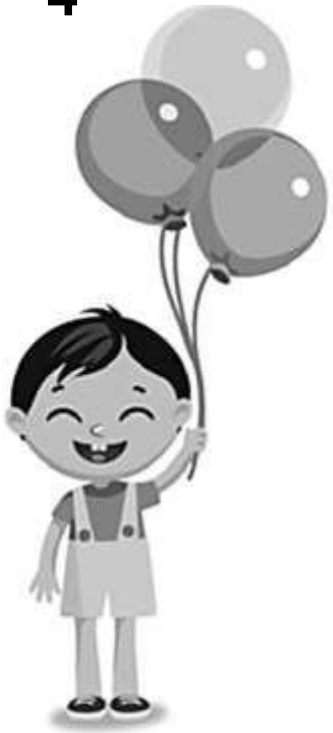

© Copyright WEBDELMAESTRO.COM

cocodrilos >, <, = para recortar

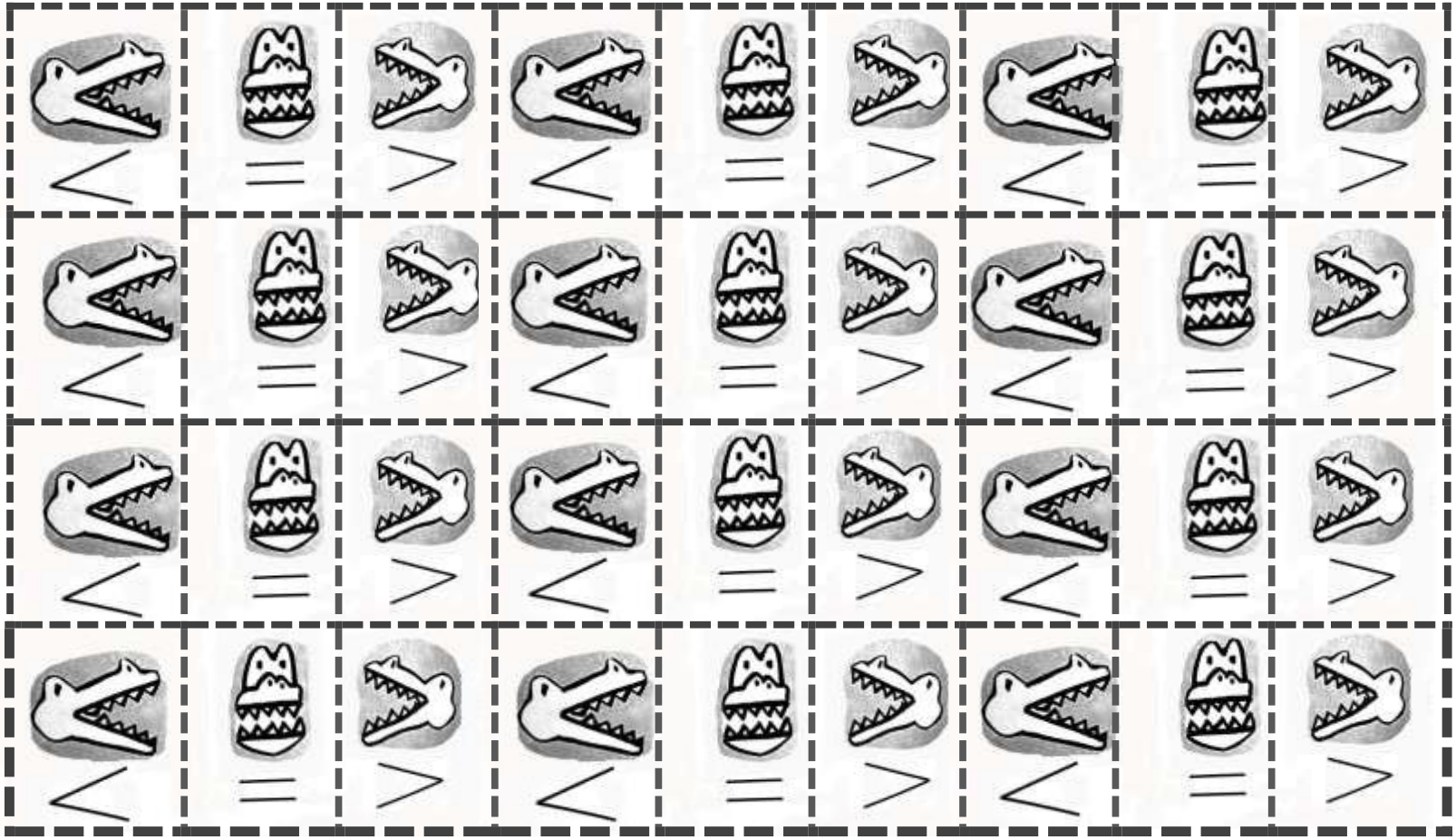