NOMBRE Y APELLIDOS: _____

FECHA: _____

- Une cada elemento con su pareja. ¿Cuántos quedan sin unir?

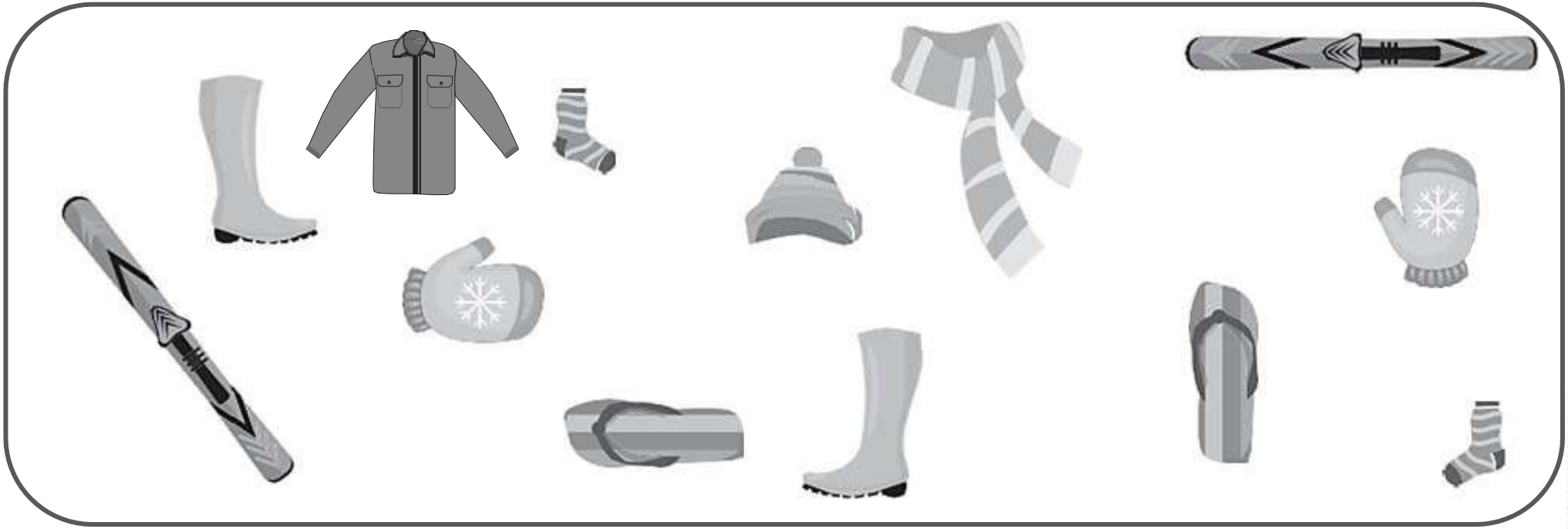

- Sigue las series.

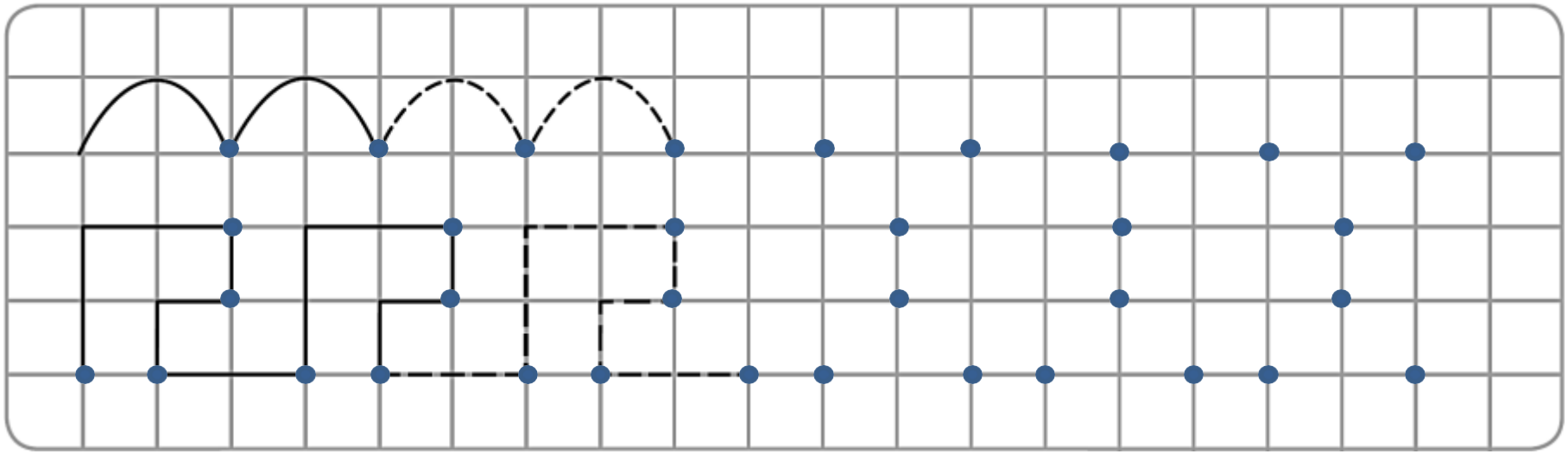

© Copyright WEBDELMAESTRO.COM

NOMBRE Y APELLIDOS: _____

FECHA: _____

- Rodea el gato de Nadia. Él no es peludo, no es pequeño y no tiene rayas.

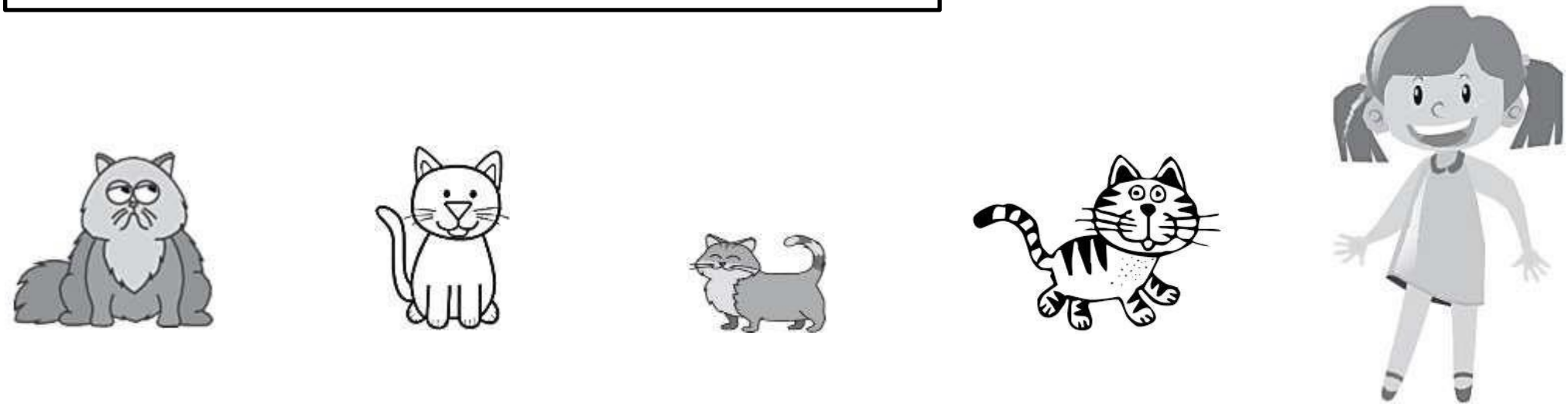

- Colorea el número adecuado en cada caso.

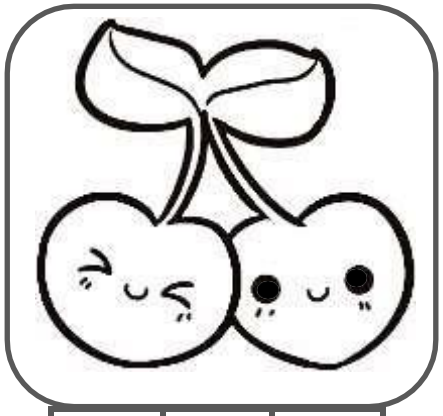

1	2	3

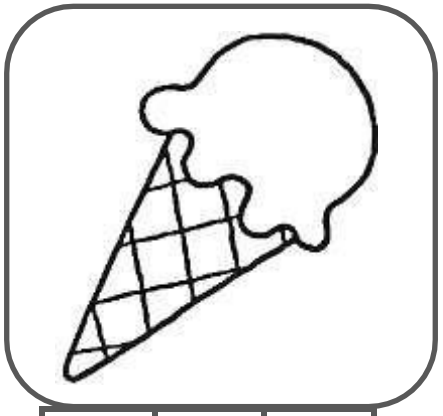

1	2	3

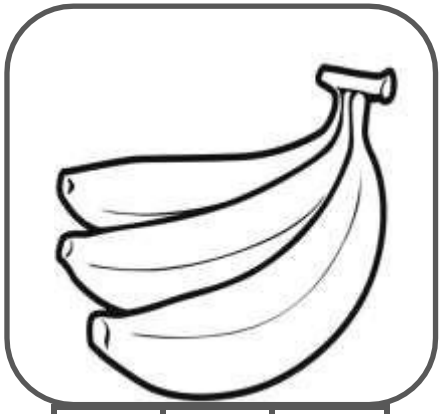

1	2	3

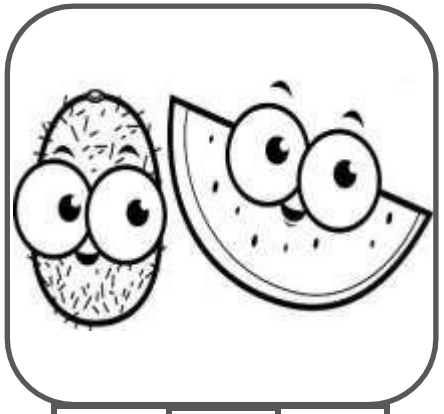

1	2	3

© Copyright WEBDELMAESTRO.COM

NOMBRE Y APELLIDOS: _____

FECHA: _____

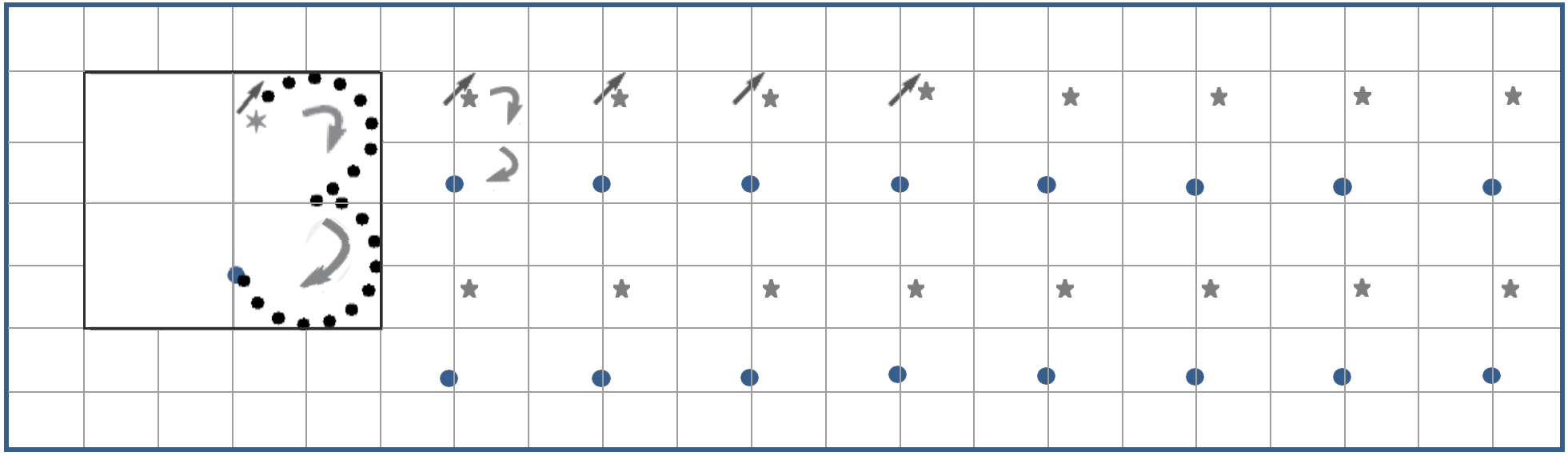

- Traza el número 3.

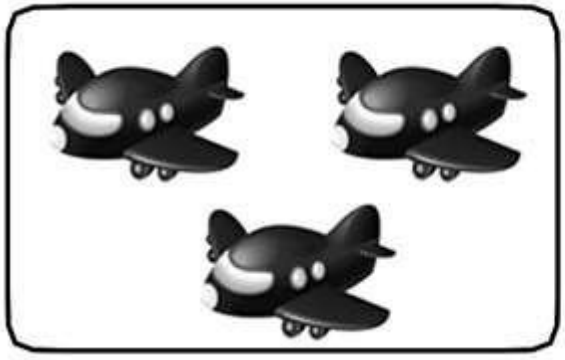

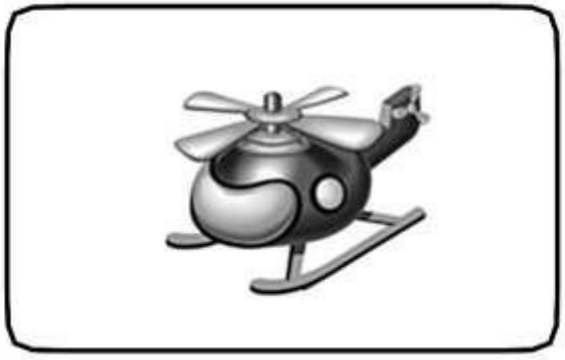

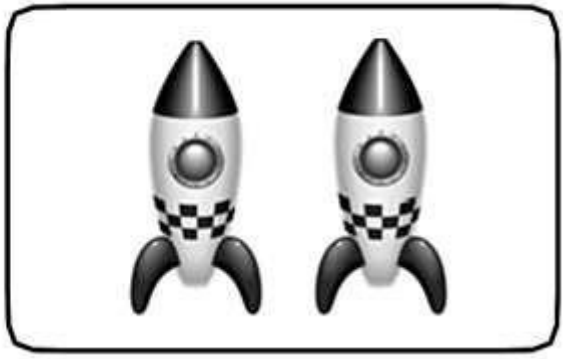

- Relaciona con su número.

1 2 3

© Copyright WEBDELMAESTRO.COM

NOMBRE Y APELLIDOS: _____

FECHA: _____

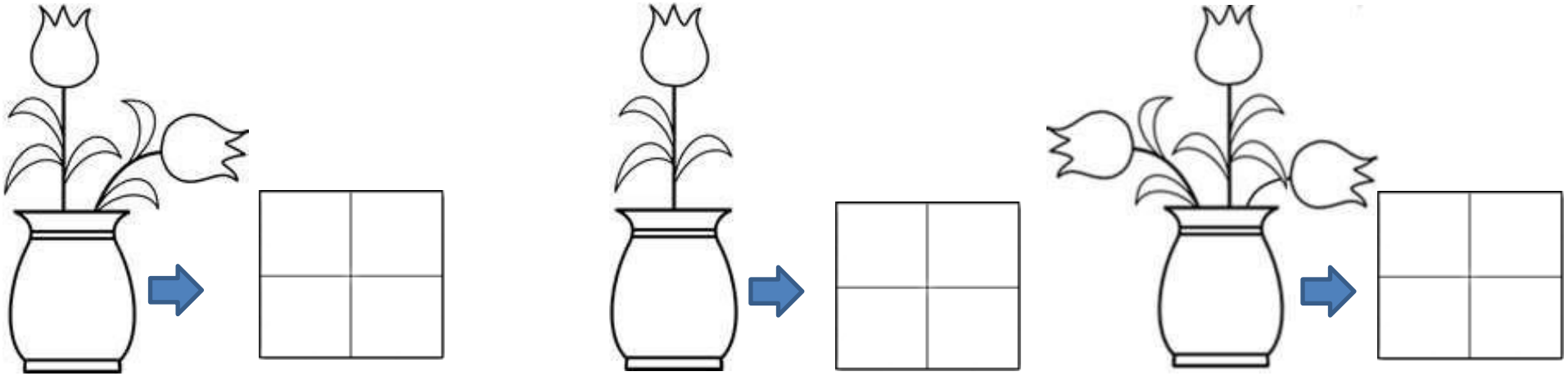

- Escribe el número de flores que tiene cada jarrón. Colorea de amarillo el jarrón que tiene más flores y de azul el que tiene menos.

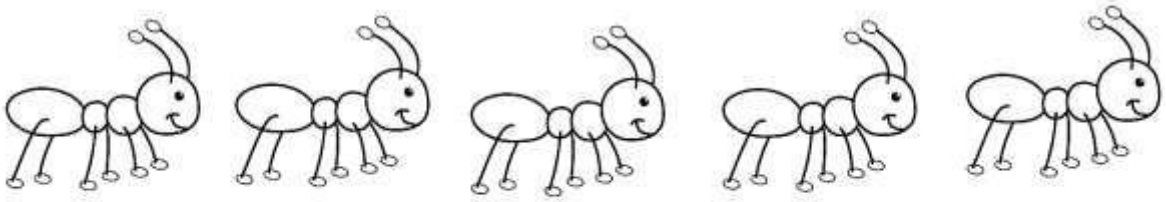

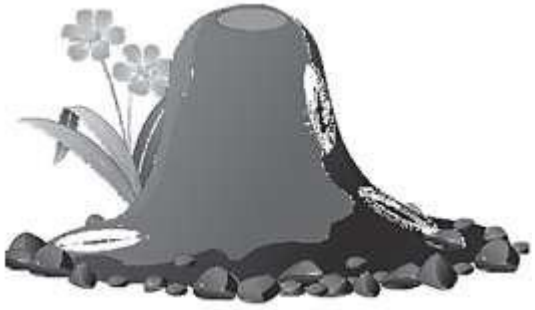

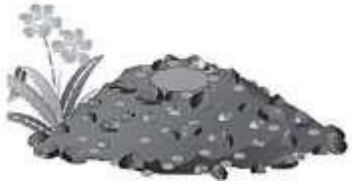

- La primera y la segunda hormiga van al hormiguero grande y las demás al pequeño.
  Une con líneas cada hormiga con su hormiguero.
  ¿Cuántas hormigas van al hormiguero grande? ¿Cuántas van al pequeño?

© Copyright WEBDELMAESTRO.COM

NOMBRE Y APELLIDOS: _____

FECHA: _____

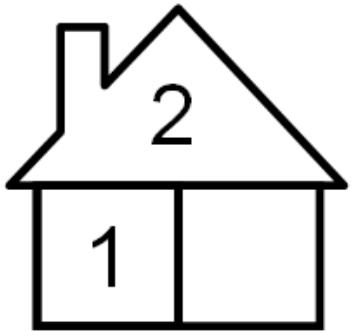

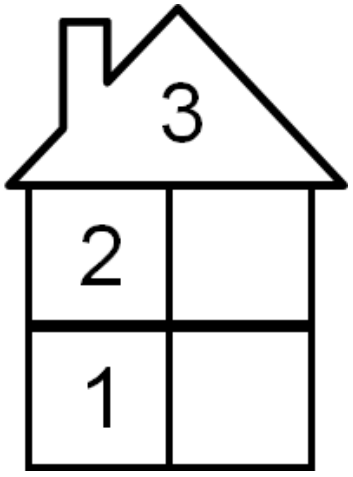

- La suma de los números de cada piso de la casa debe ser igual que el número del techo. Escríbelos.

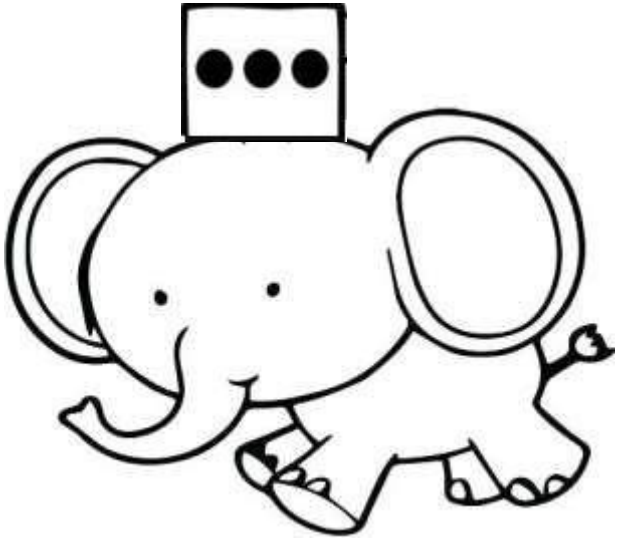

- Resuelve y completa las operaciones.

1 + 1 = ___	3 − ☐ = ___
2 − 1 = ___	1 + 2 = ___
2 + 1 = ___	3 − 2 = ___

© Copyright WEBDELMAESTRO.COM

NOMBRE Y APELLIDOS: _____

FECHA: _____

- Repasa los signos “mayor que” (>)y “menor que”(<).

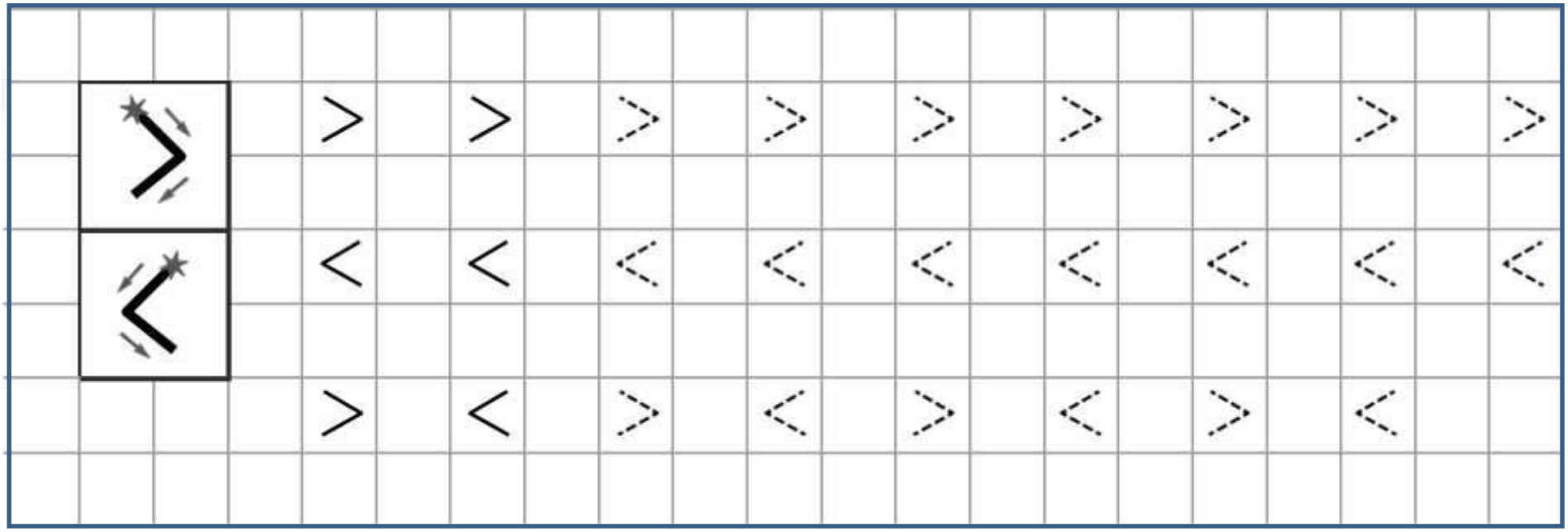

- Completa con los signos 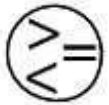

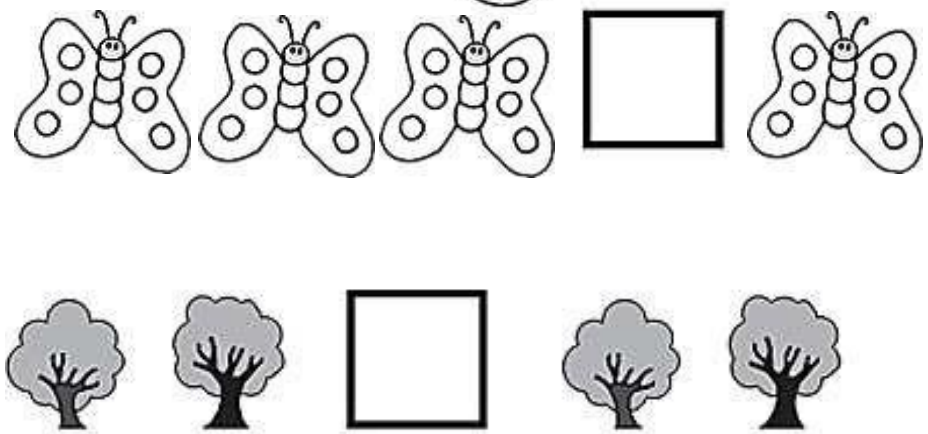

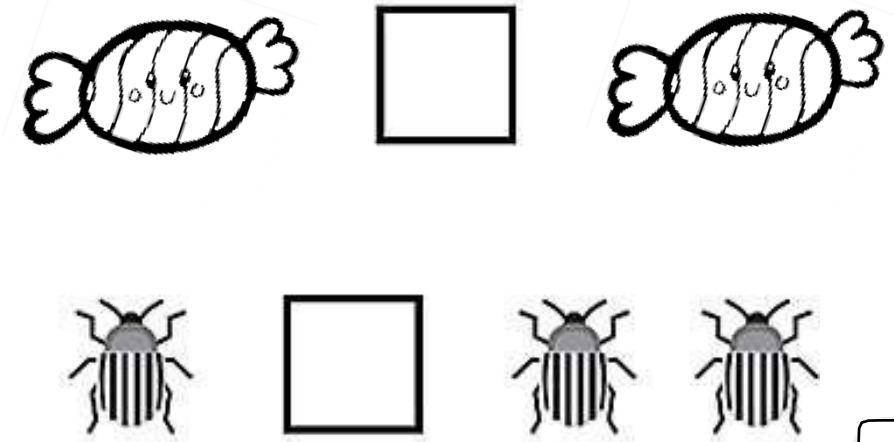

© Copyright WEBDELMAESTRO.COM